La direction des flèches

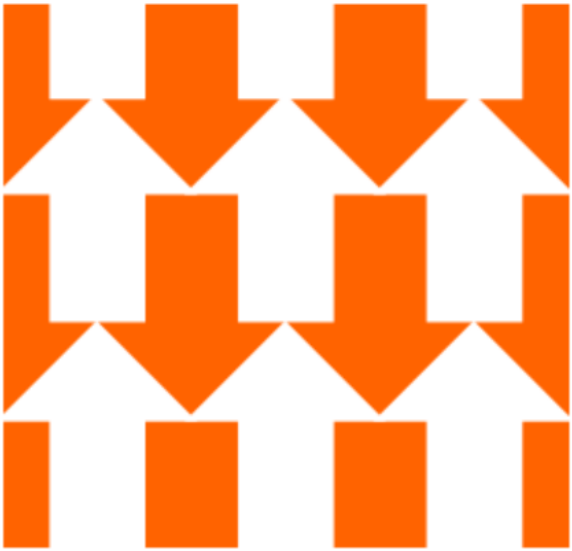

Les flèches vont-elles vers le bas ou vers le haut ?

Niveau 1

La grandeur des lignes

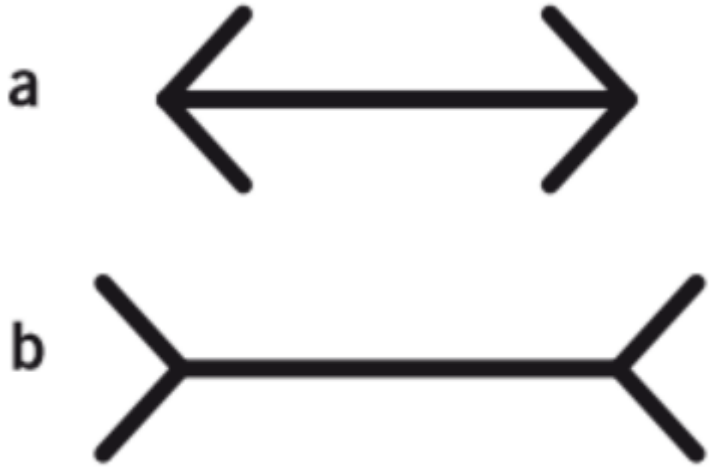

Quelle est la ligne la plus grande ?

Niveau 1

De drôles de créatures

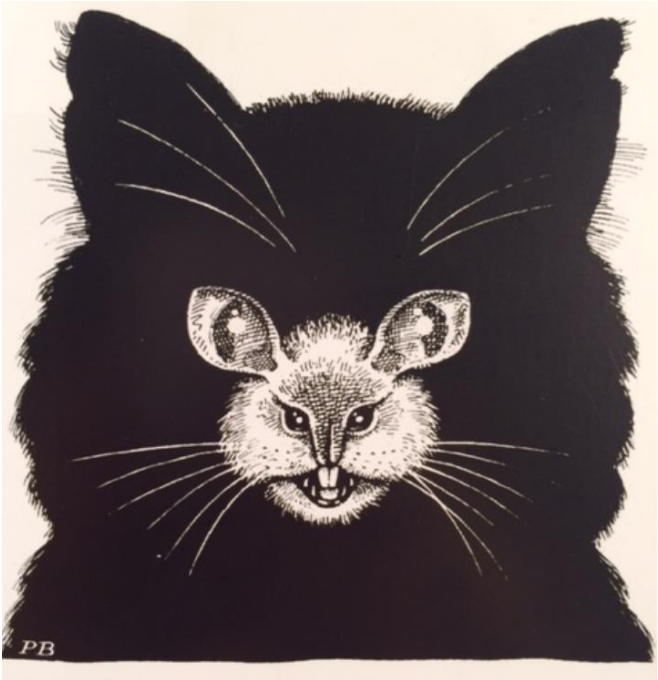

Combien d'animaux vois-tu ?

Lesquels sont-ils ?

Niveau 2

Image mystère

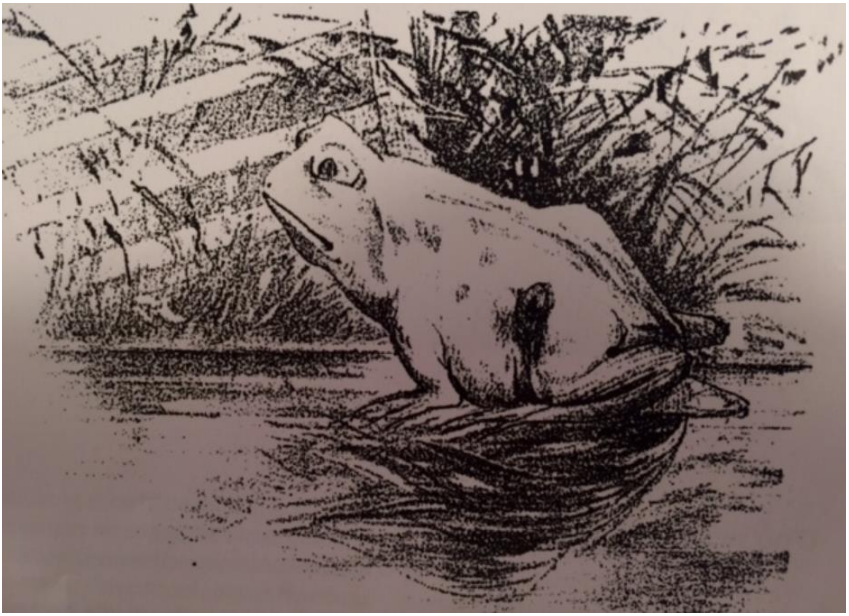

Quels sont les deux animaux que tu vois ?

Niveau 2

Les formes

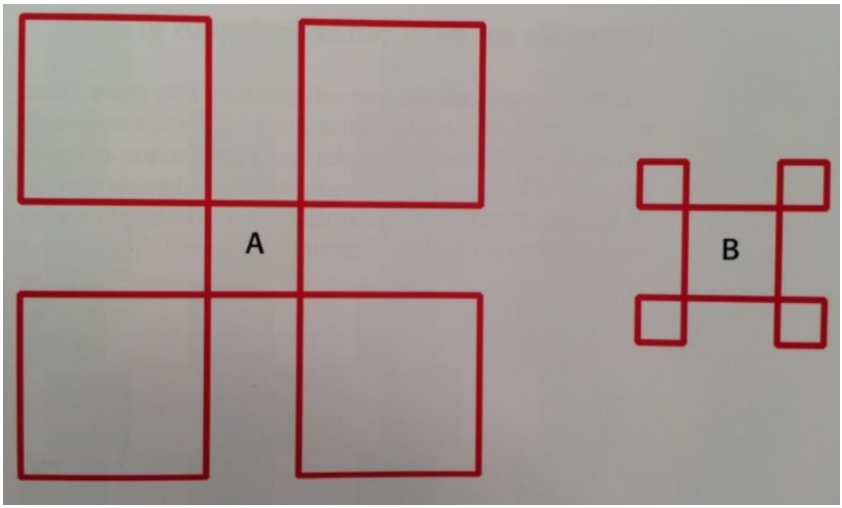

Le carré A a-t-il la même taille que le carré B ?

Niveau 3